
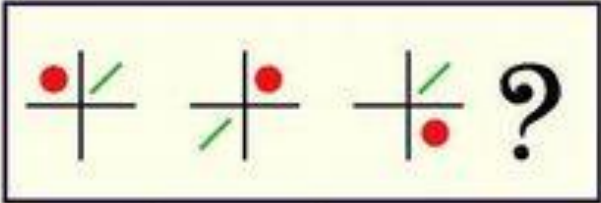


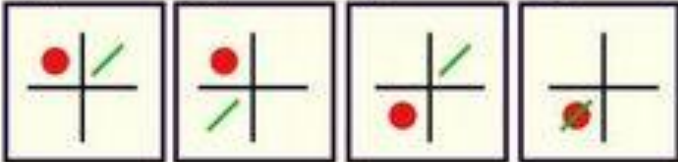
¡Esto va de series!



6. ¿Te mostramos ahora 8 fichas de dominó, colocadas según un orden lógico. Obsévalas y calcula cuántos puntos le corresponden a la ficha que falta.



A. B. C. D.




¿Cuál es la carta oculta?

# La carta oculta

## RAZONAMIENTO - LÓGICA

f /ELCLUBDELINGENIO



Documento no comercial. Imágenes tomadas en la red